FICHE 3 : REPORTER UNE LONGUEUR AVEC LE COMPAS

EXERCICE 1

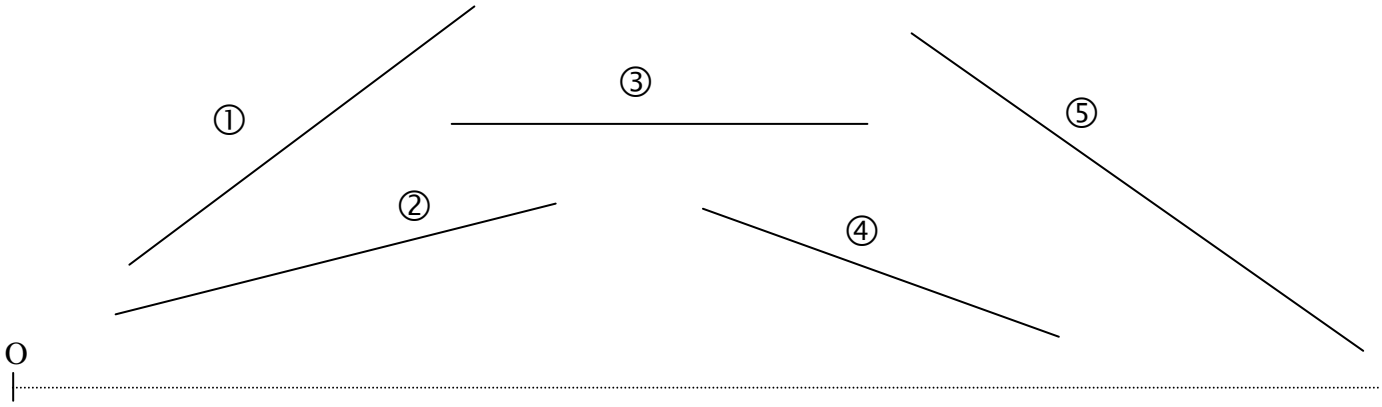

En t'aidant seulement du compas, reporte la longueur de chaque segment en partant de O. Range ensuite les segments du plus petit au plus grand.

TON RESULTAT : … / … / … / … / …

EXERCICE 2

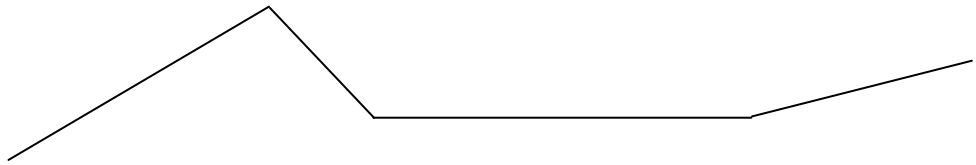

Construis un segment dont la longueur est la somme des longueurs des segments.

EXERCICE 3

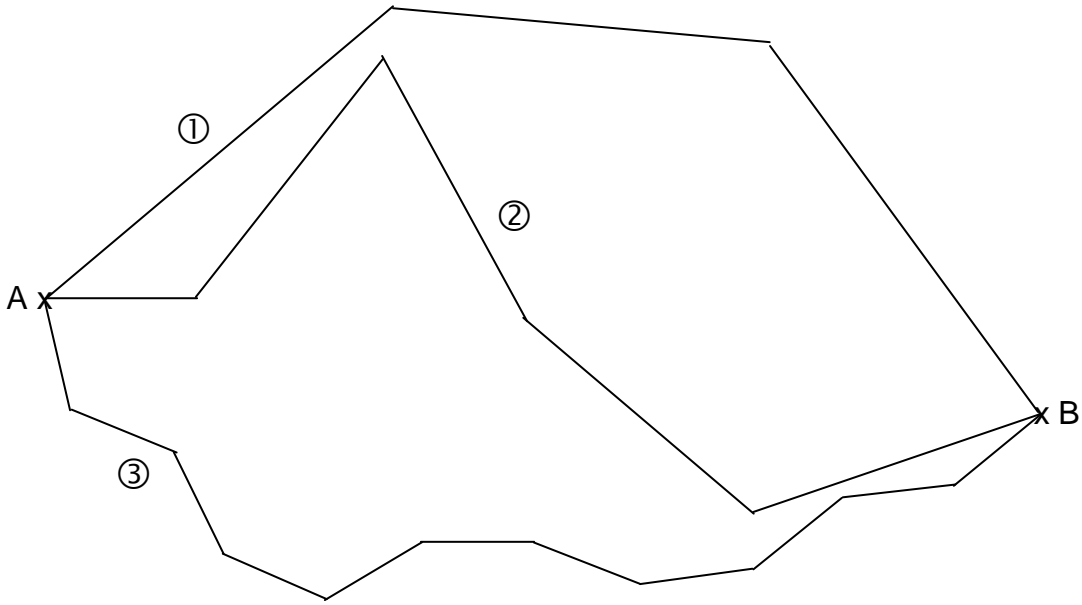

Quel est le chemin le plus court pour aller du point A au point B ? La règle graduée est interdite !

TON RESULTAT : Le chemin numéro … est le plus court.